POVRCHY – MODELOVÁNÍ POMOCÍ PLOCH – POROVNÁNÍ

PŮLKRUH S VÝSTUPKEM

Vymodelujte níže uvedený symetrický díl podle předlohy v objemových prvkách.
Materiálem dílu zvolte mosaz.

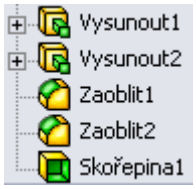

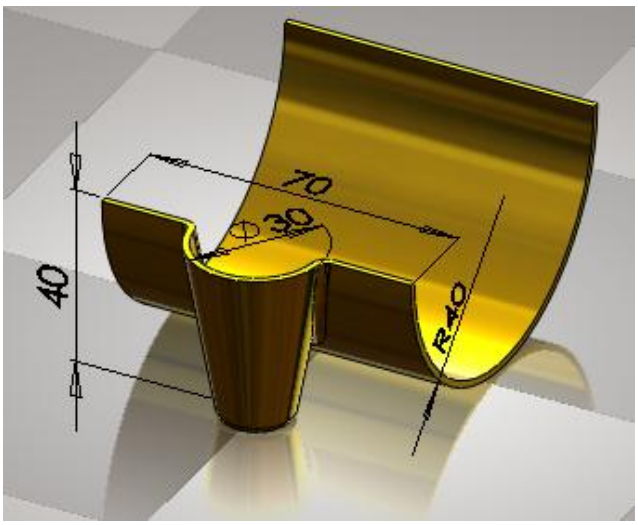

Stejný díl vytvořte pomocí ploch a převeďte jej na objemový.

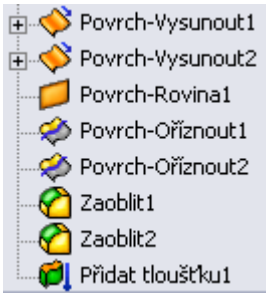

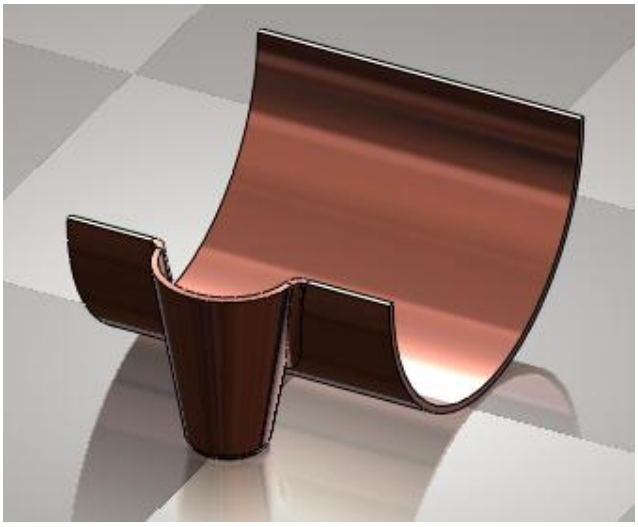

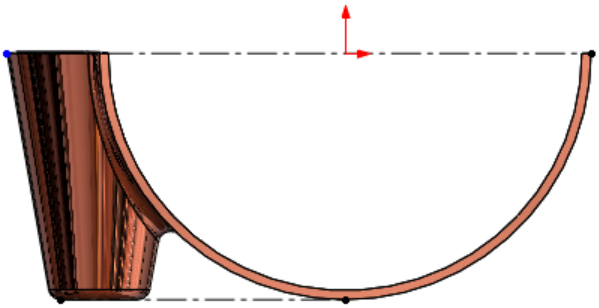

Metody tvorby obou dílů porovnejte. Která je pracnější?